ΚΟΛΛΕΓΙΟ ΑΘΗΝΩΝ
Ελληνο-Αμερικανικό Εκπαιδευτικό Ίδρυμα
Νηπιαγωγείο • Δημοτικό • Γυμνάσιο • Λύκειο
ΚΟΛΛΕΓΙΟ ΑΘΗΝΩΝ • ΚΟΛΛΕΓΙΟ ΨΥΧΙΚΟΥ • ΝΗΠΙΑΓΩΓΕΙΟ Ι.Μ. ΚΑΡΡΑΣ
1925

Δημοτικό
Κολλεγίου Ψυχικού
Τάξη 1η

Τα μαθηματικά μου

Αισθητοποίηση αριθμών
Από το 0-10

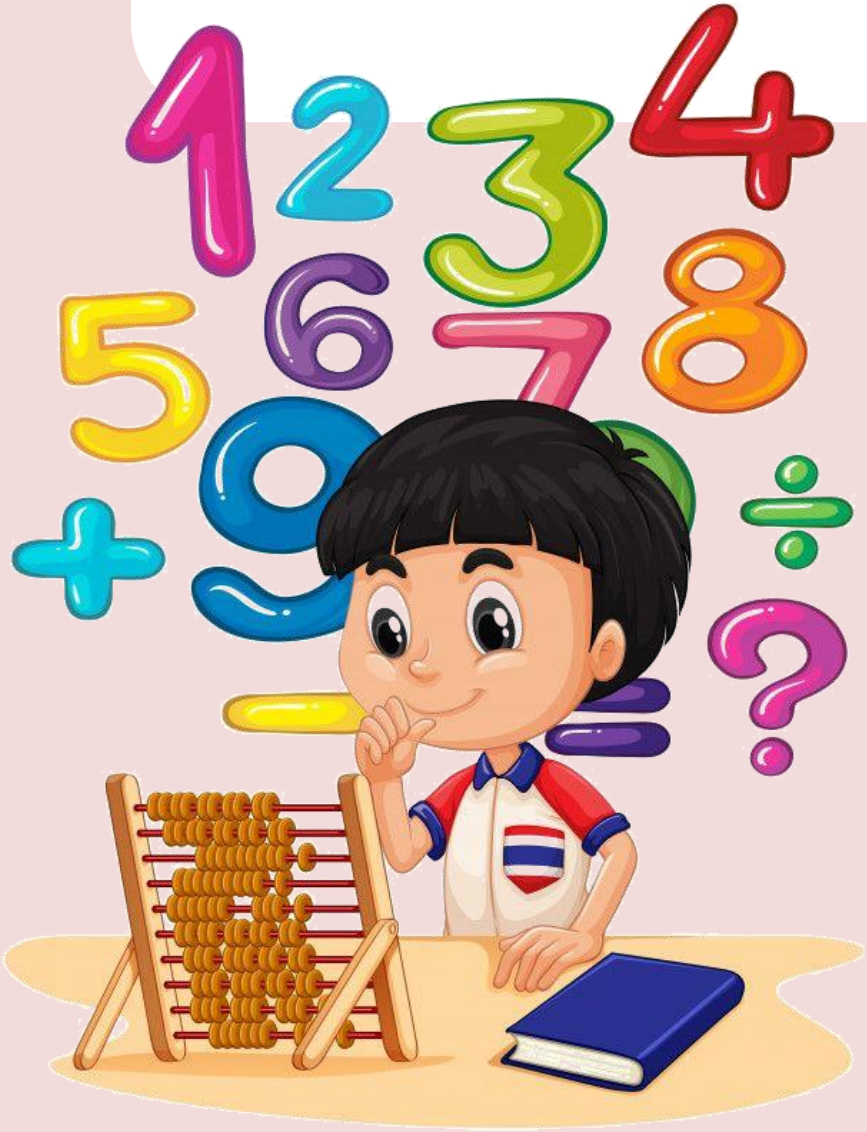

ΟΝΟΜΑ: _____

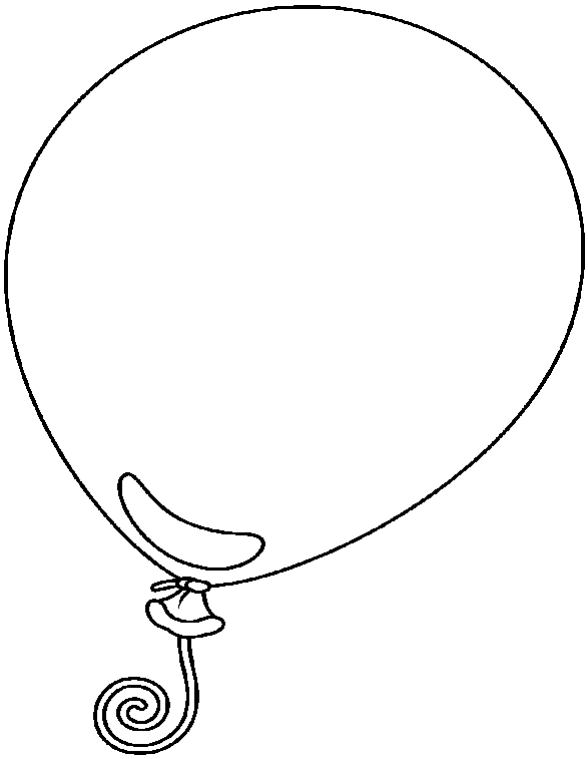

Ζωγραφίζω τόσες βούλες όσες λέει ο αριθμός:

Χρωματίζω:

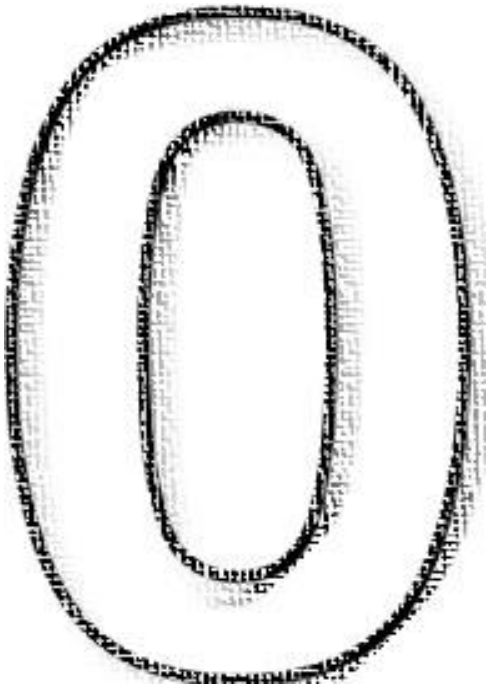

Γράφω τον αριθμό 0:

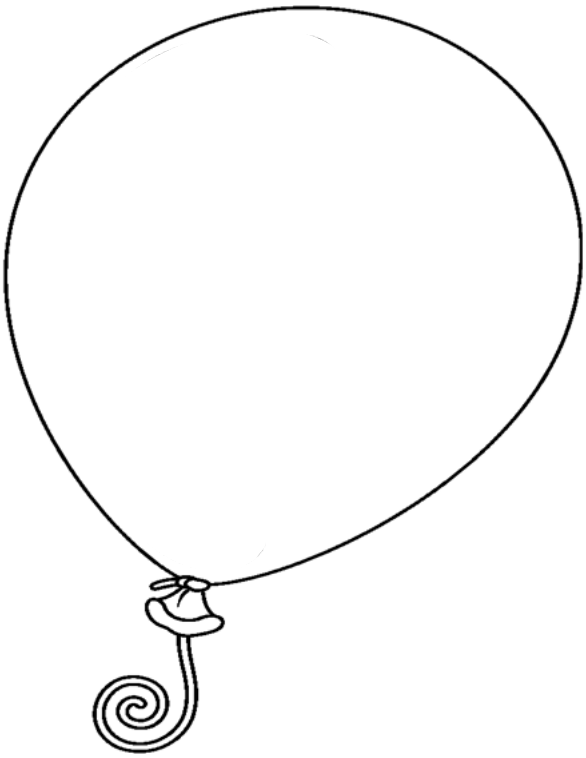

Ζωγραφίζω τόσες βούλες όσες λέει ο αριθμός:

Χρωματίζω:

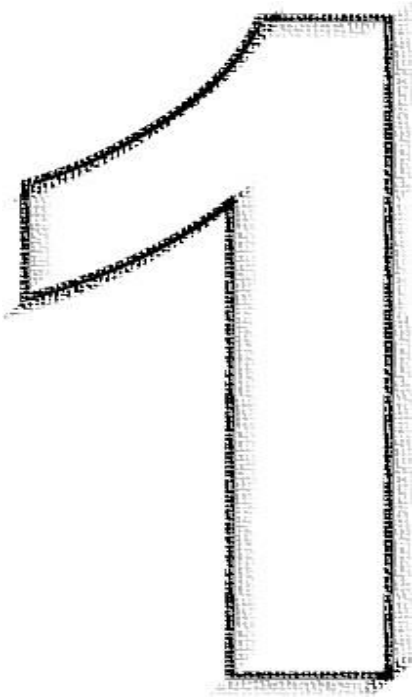

Γράφω τον αριθμό 1:

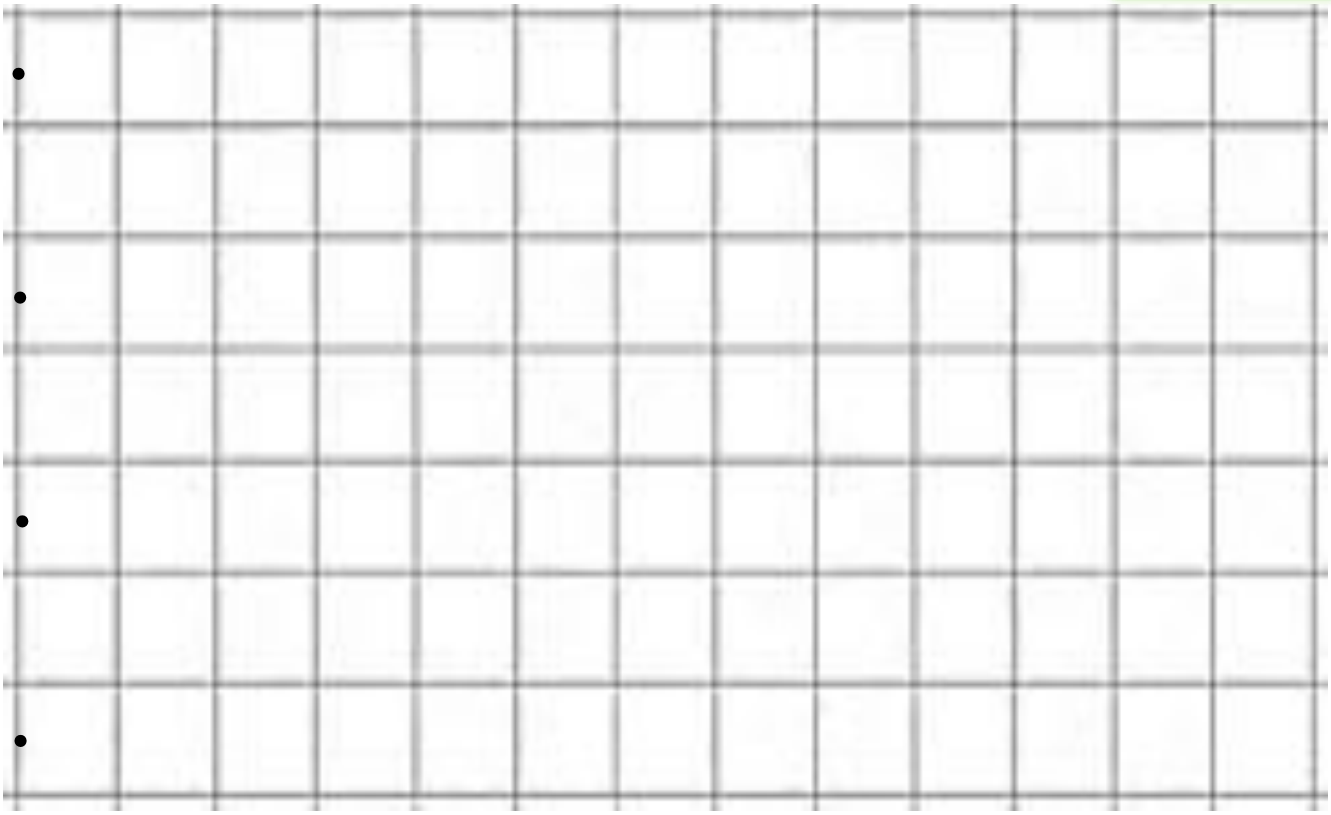

Ενώνω τον αριθμό μετη γυάλα που έχει μέσα **1** ψαράκι.

1

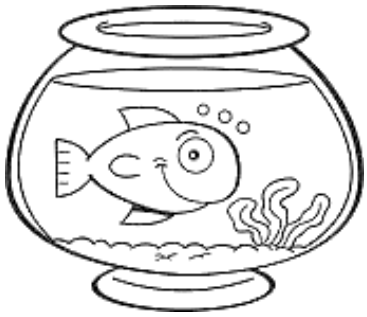

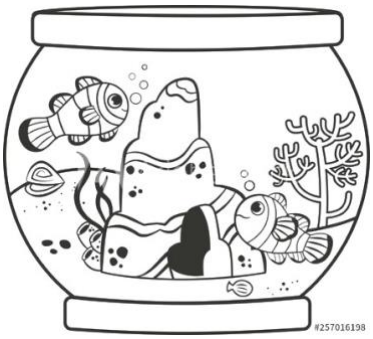

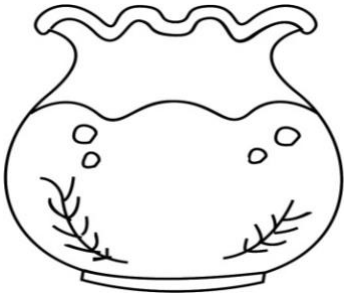

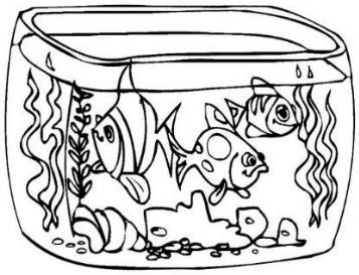

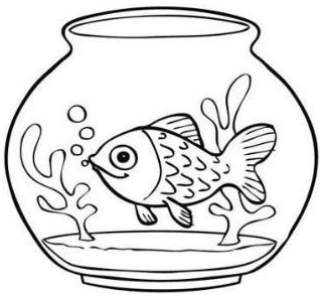

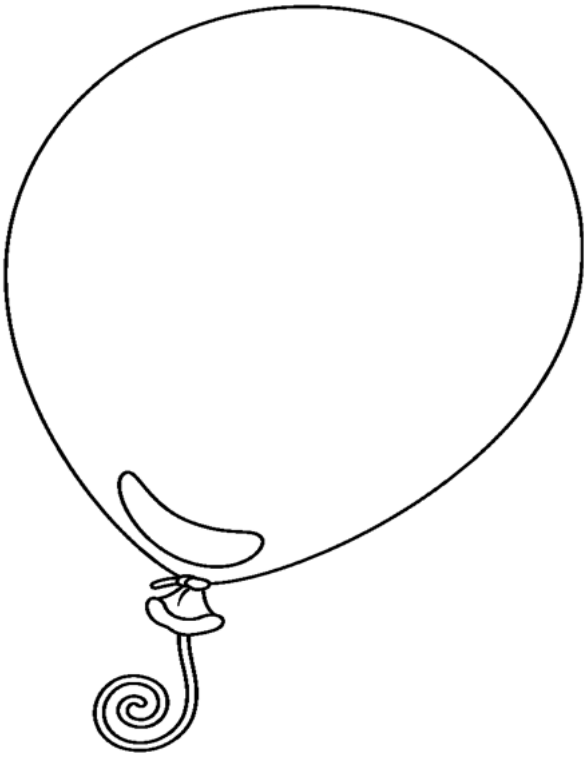

Ζωγραφίζω τόσες βούλες όσες λέει ο αριθμός:

Χρωματίζω:

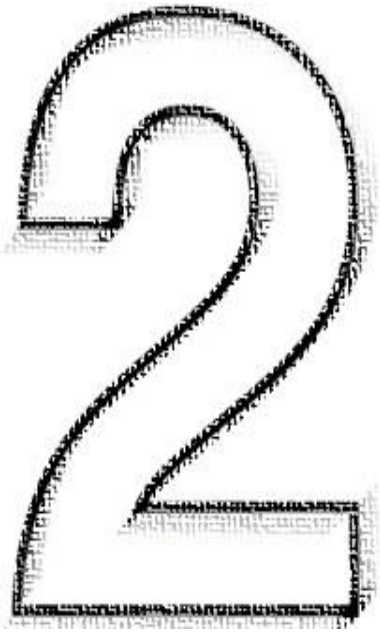

Γράφω τον αριθμό 2:

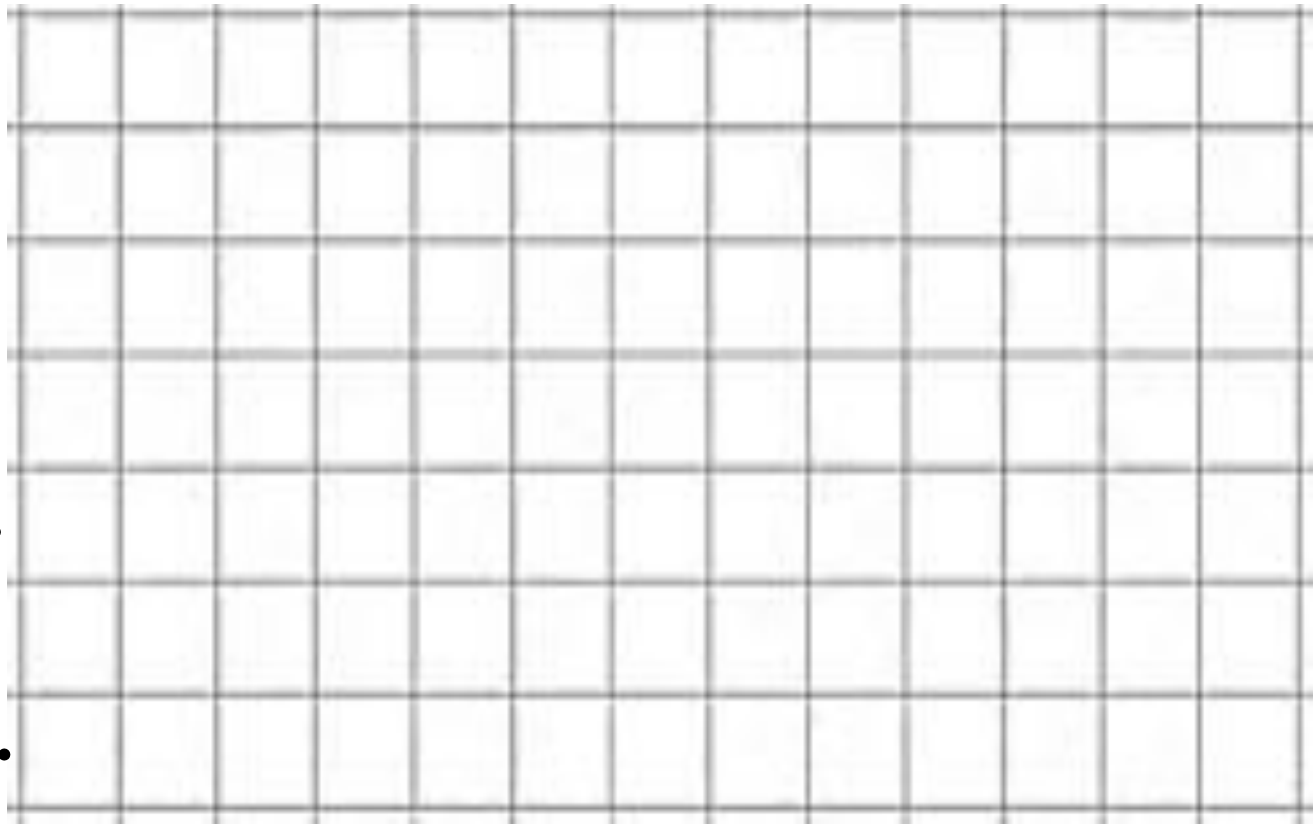

Σε κάθε σειρά κυκλώνω την ομάδα που έχει **δύο** αντικείμενα.

2	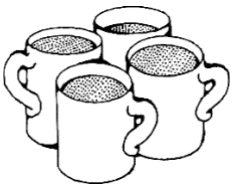 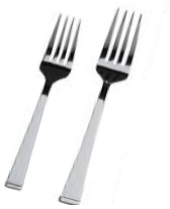 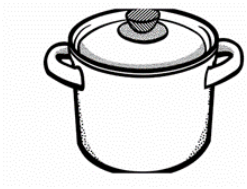
2	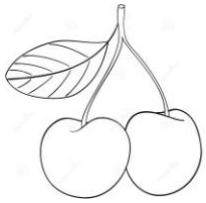 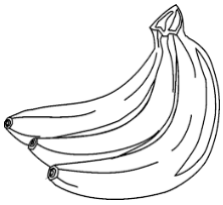 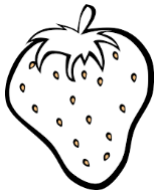
2	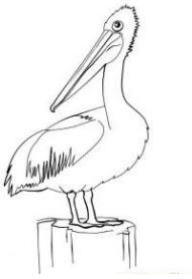 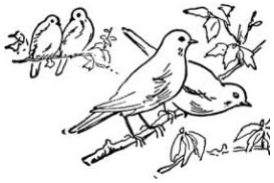 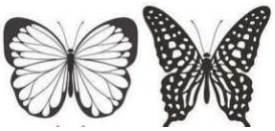
2	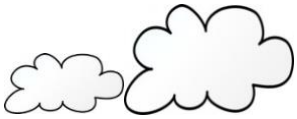 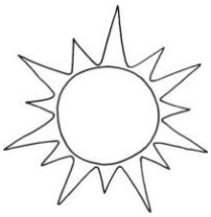 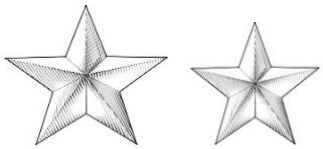

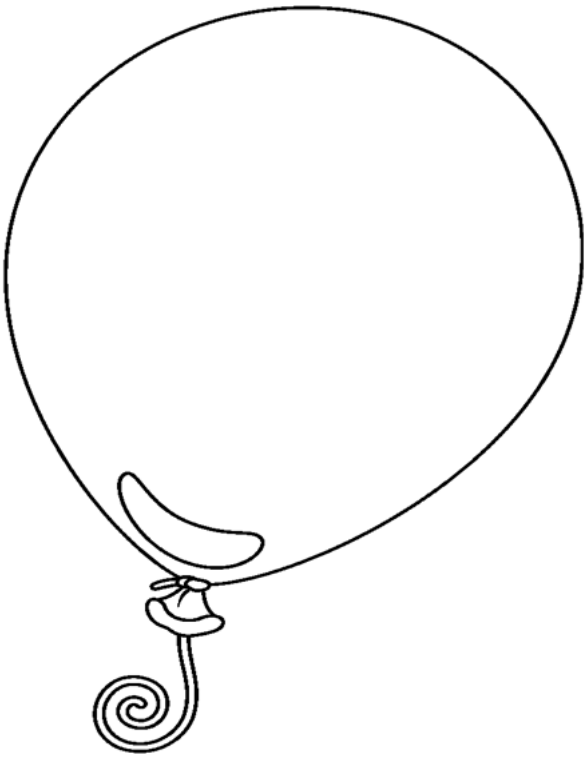

Ζωγραφίζω τόσες βούλες όσες λέει ο αριθμός:

Χρωματίζω:

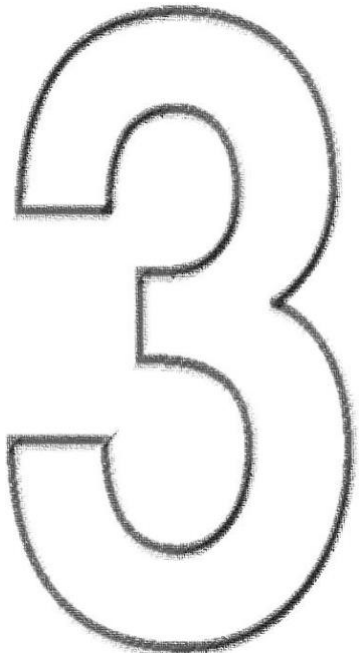

Γράφω τον αριθμό 3:

-
-
-
-

Ζωγραφίζω **τόσα** μπαλόνια να κρατάει το κάθε παιδί **όσα** λέει οαριθμός δίπλα.

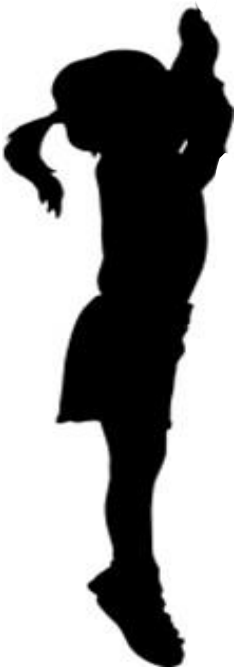

2

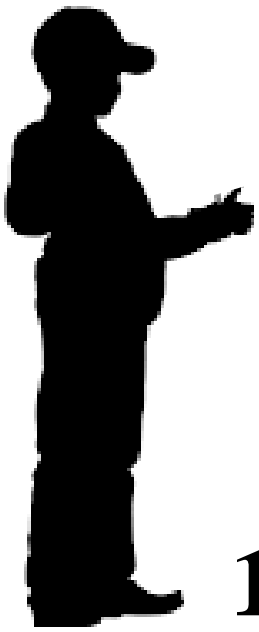

1

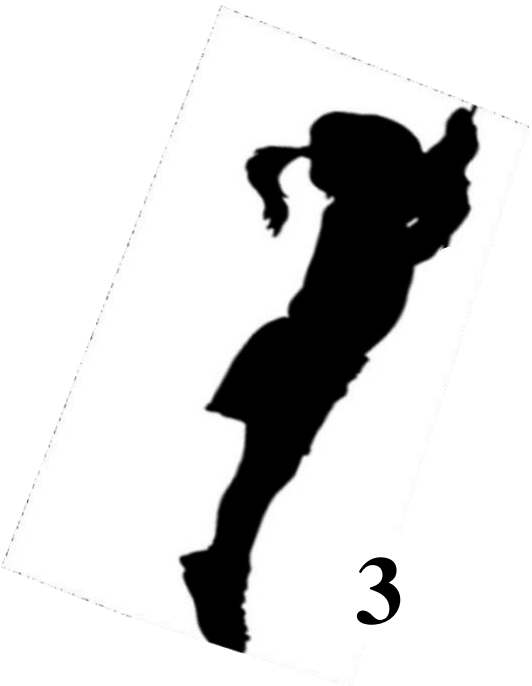

3

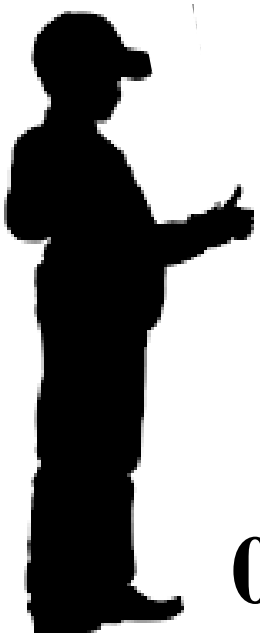

0

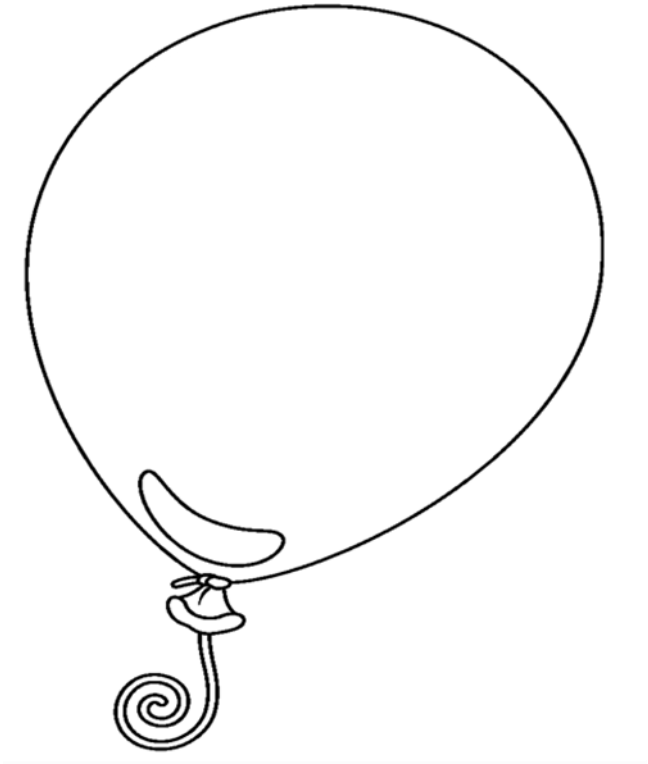

Ζωγραφίζω τόσες βούλες όσες λέει ο αριθμός:

Χρωματίζω:

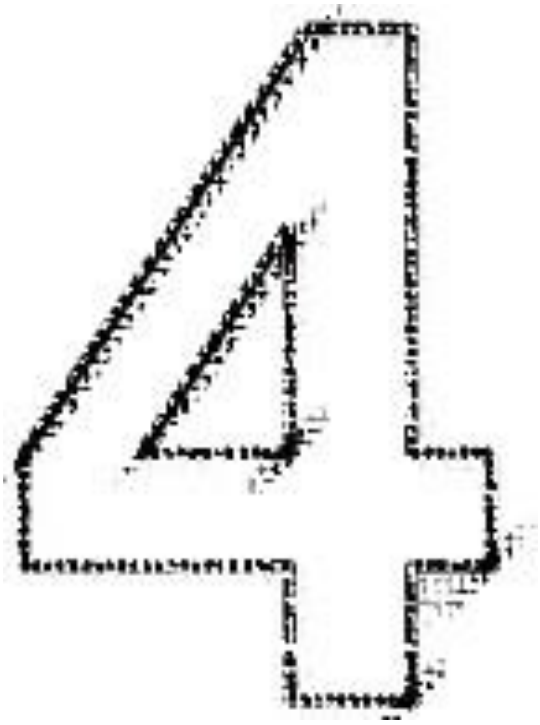

Γράφω τον αριθμό 4:

Μετρώ σε κάθε σειρά τα αντικείμενα και κυκλώνω τον αριθμό που δείχνει πόσα είναι.

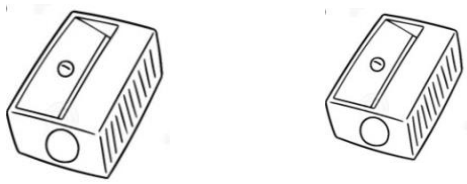	1 2 3 4
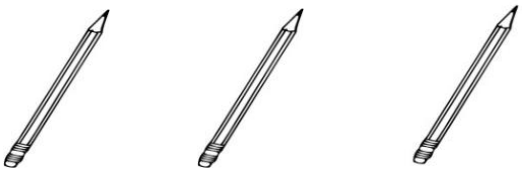	1 2 3 4
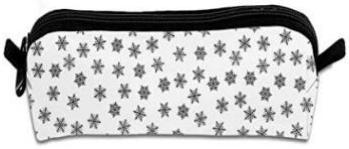	1 2 3 4
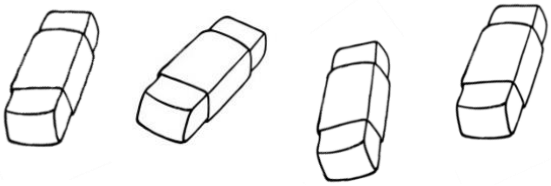	1 2 3 4

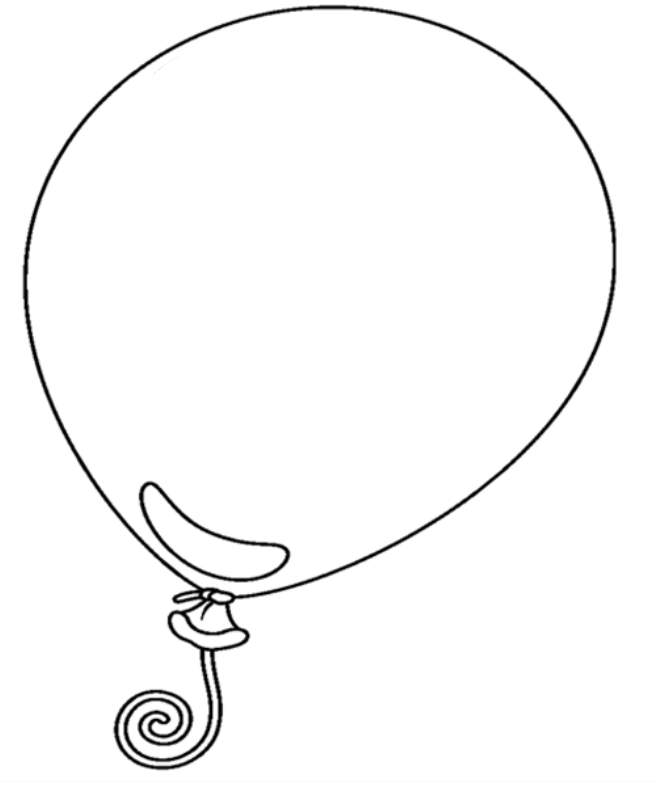

Ζωγραφίζω τόσες βούλες όσες λέει ο αριθμός:

Χρωματίζω:

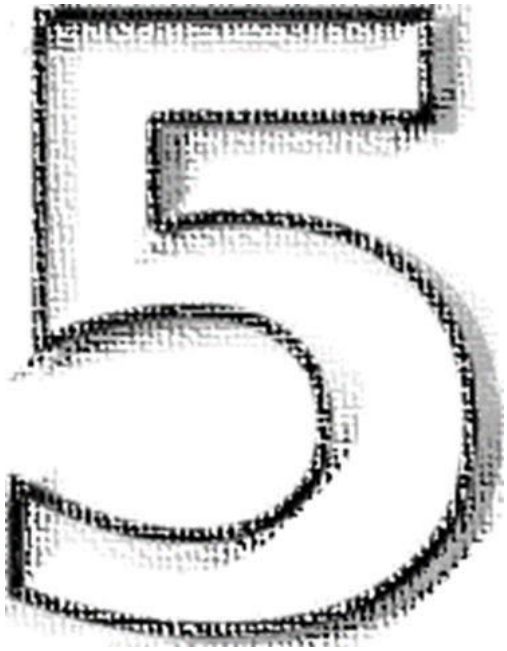

Γράφω τον αριθμό 5:

Μετρώ σε κάθε κουτί τα φθινοπωρινά φρούτα και κυκλώνω τον σωστό αριθμό.

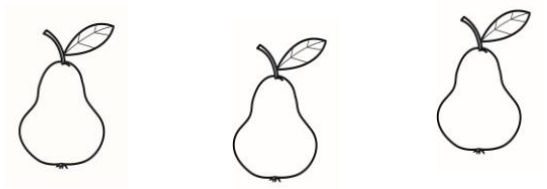

1 2 3 4 5

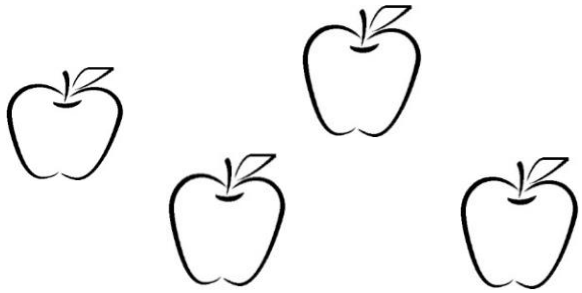

1 2 3 4 5

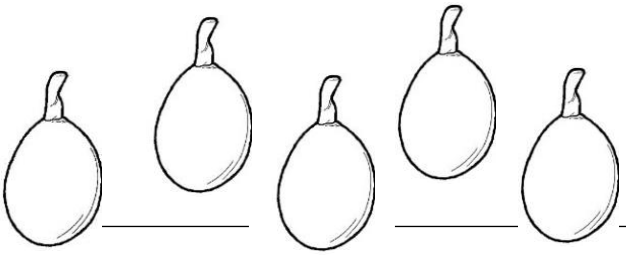

1 2 3 4 5

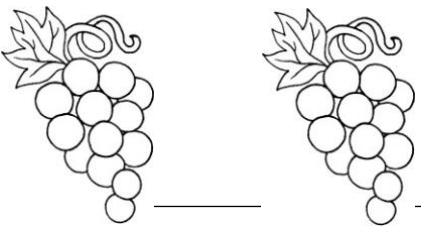

1 2 3 4 5

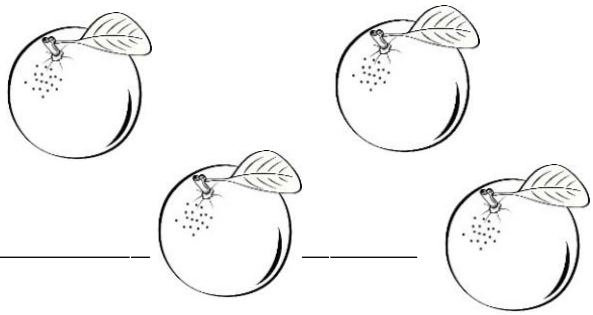

1 2 3 4 5

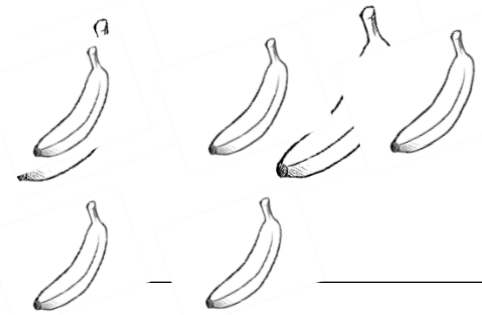

1 2 3 4 5

Γράφω στα κυκλάκια τον αριθμό που ταιριάζει.

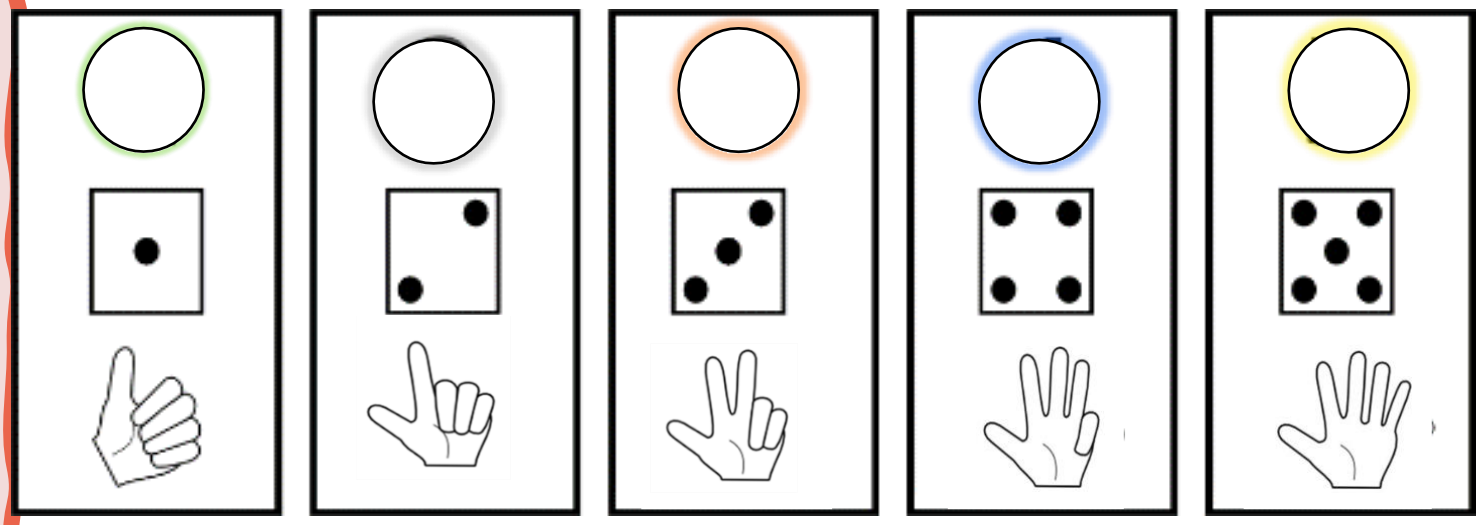

Μετρώ κι εγώ ως το 5 με τα δάχτυλα τουαριστερού χεριού μου.

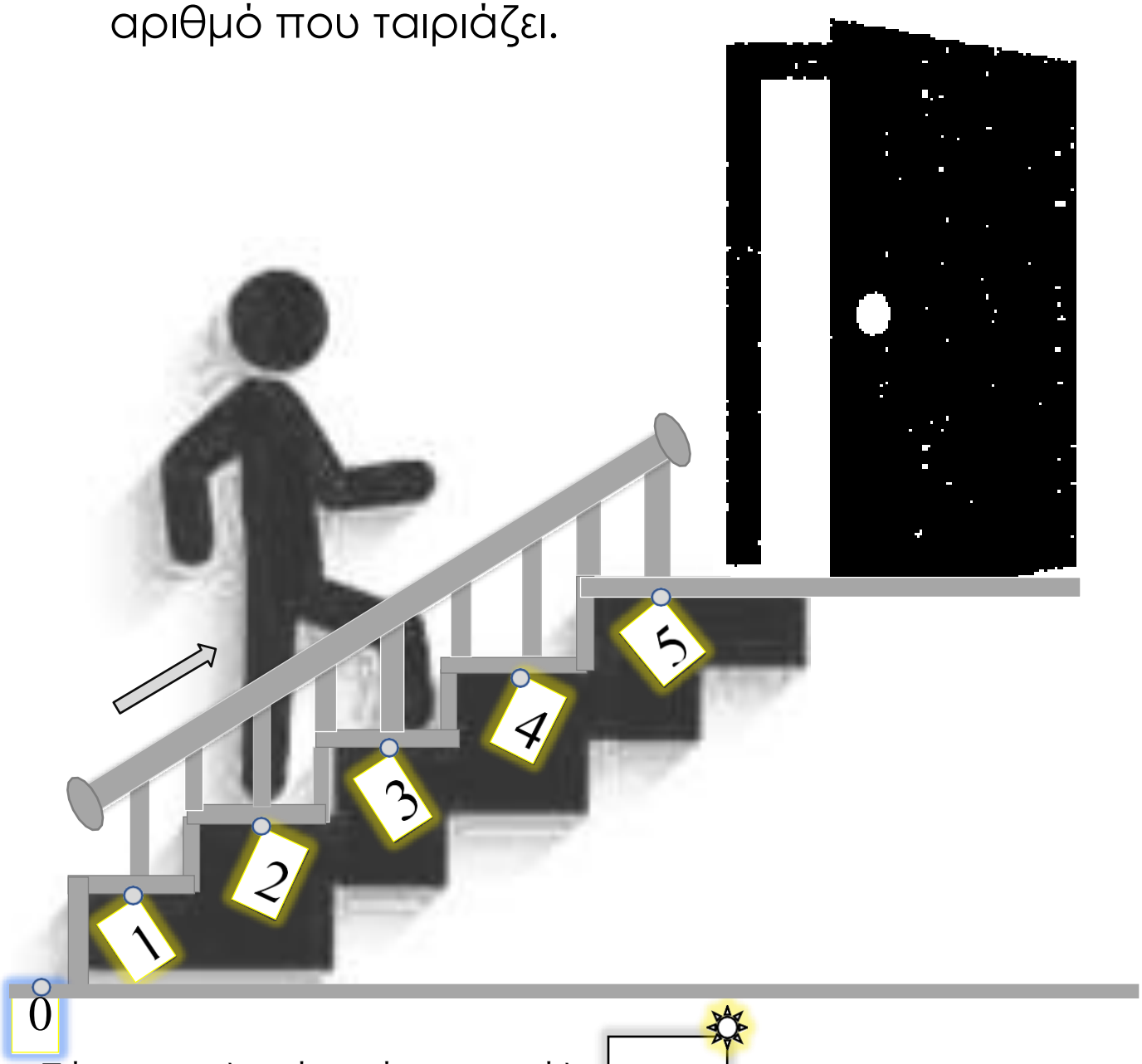

Κοιτάζω την εικόνα. **Ακούω** τις ερωτήσεις και **γράφω** στο κουτί τον αριθμό που ταιριάζει.

- Πόσα σκαλοπάτια έχει η σκάλα;
- Σε ποιο σκαλοπάτι ετοιμάζεται να ανέβει το παιδί;
- Πόσα σκαλοπάτια έχει ήδη ανέβει;
- Πόσα σκαλοπάτια πρέπει να ανέβει, για να φτάσει στο τελευταίο σκαλί;

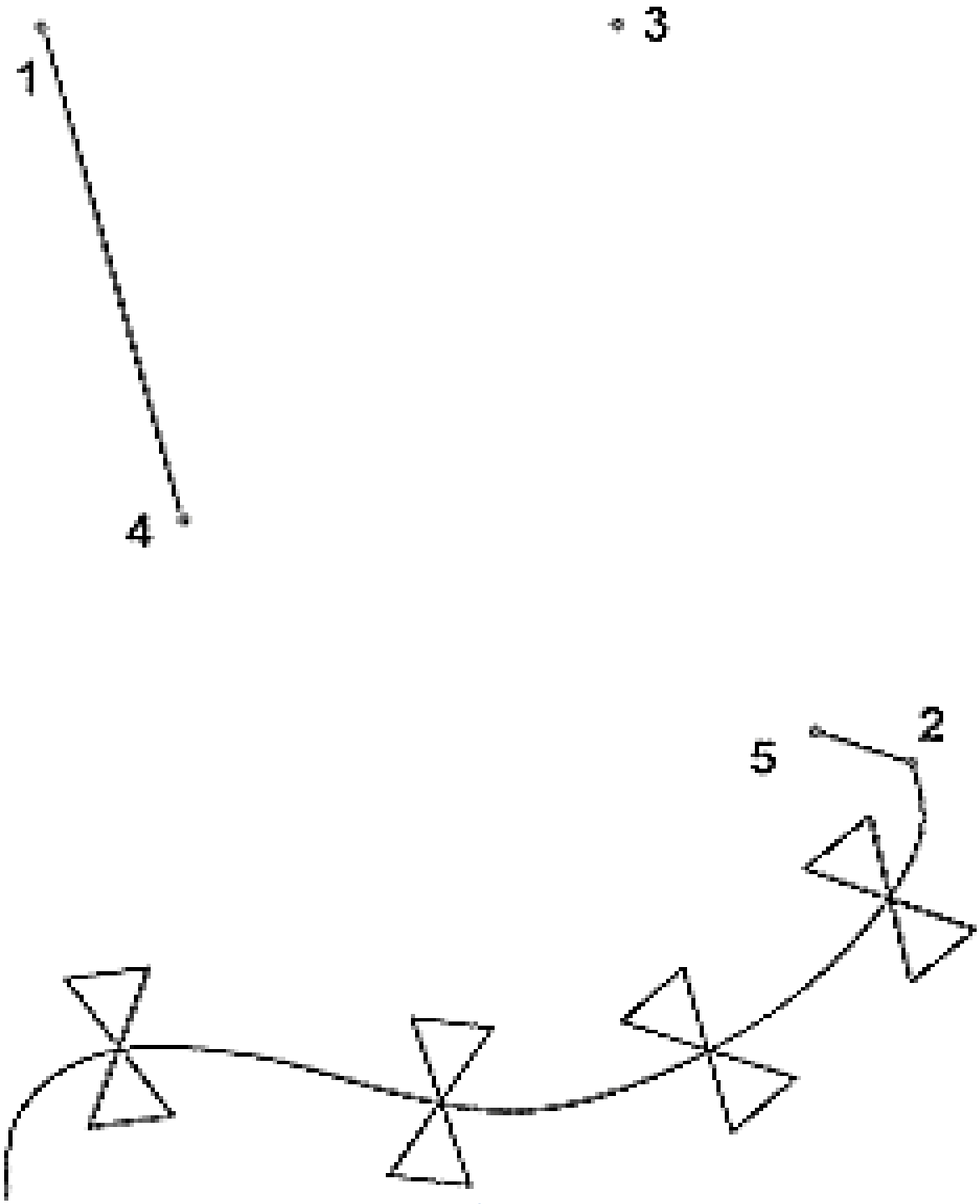

Ενώνω τις τελίτσες με τους αριθμούς και χρωματίζω την εικόνα.

Μετρώ πόσα είναι τα δάχτυλα και οι βούλες και τα **ενώνω** με τον αριθμό που ταιριάζει.

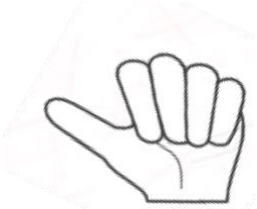

2

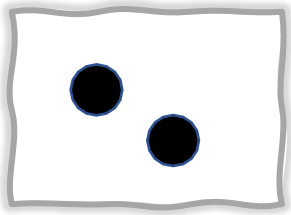

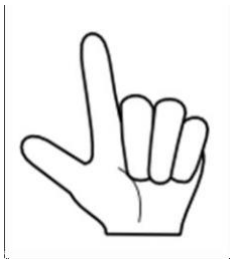

1

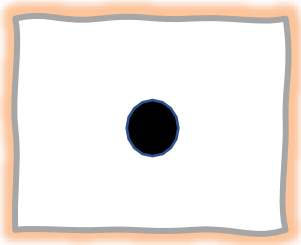

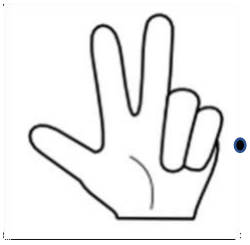

3

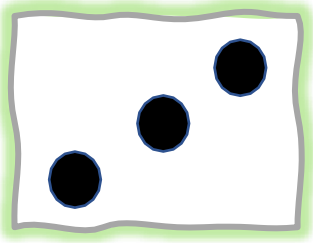

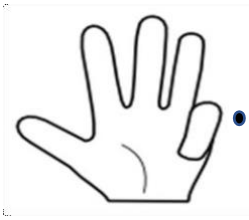

0

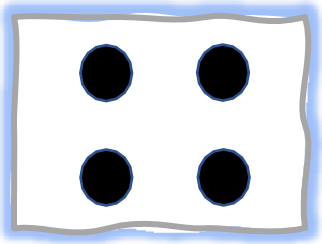

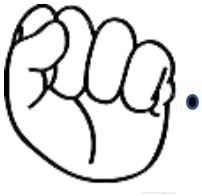

4

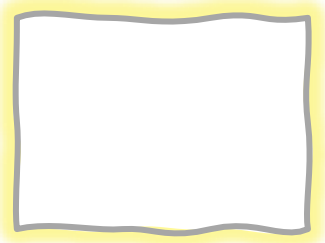

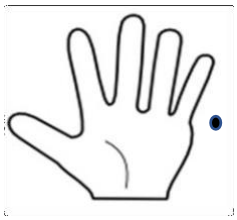

5

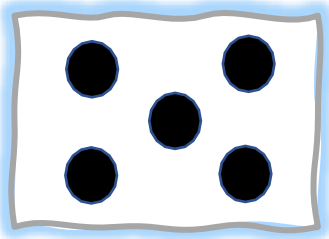

Ζωγραφίζω τόσες βούλες όσες λέει ο αριθμός:

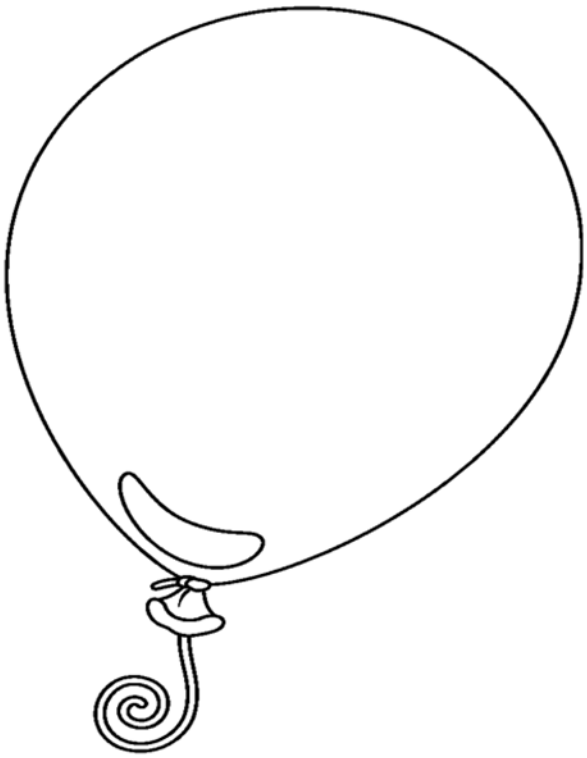

Χρωματίζω:

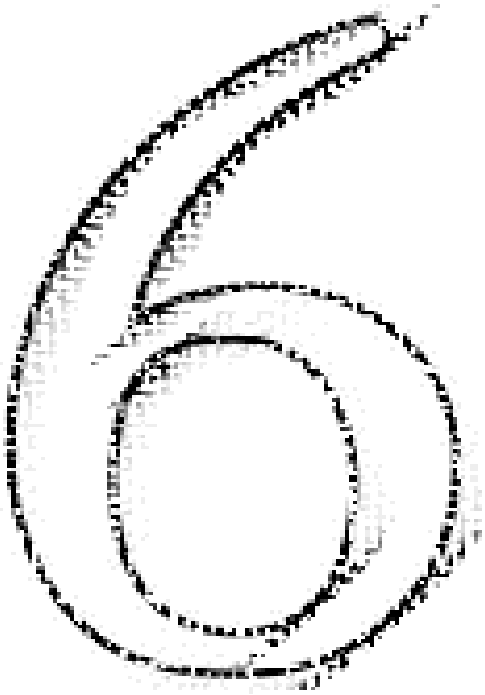

Γράφω τον αριθμό 6:

Ενώνω κάθε ομάδα χρυσάνθεμων με τον σωστό αριθμό.

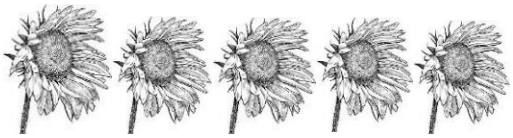

• • 2

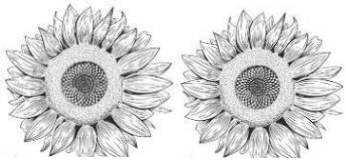

• • 5

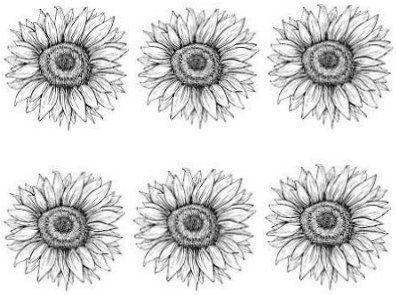

• • 4

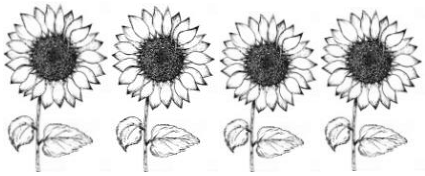

• • 6

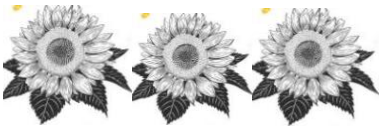

• • 3

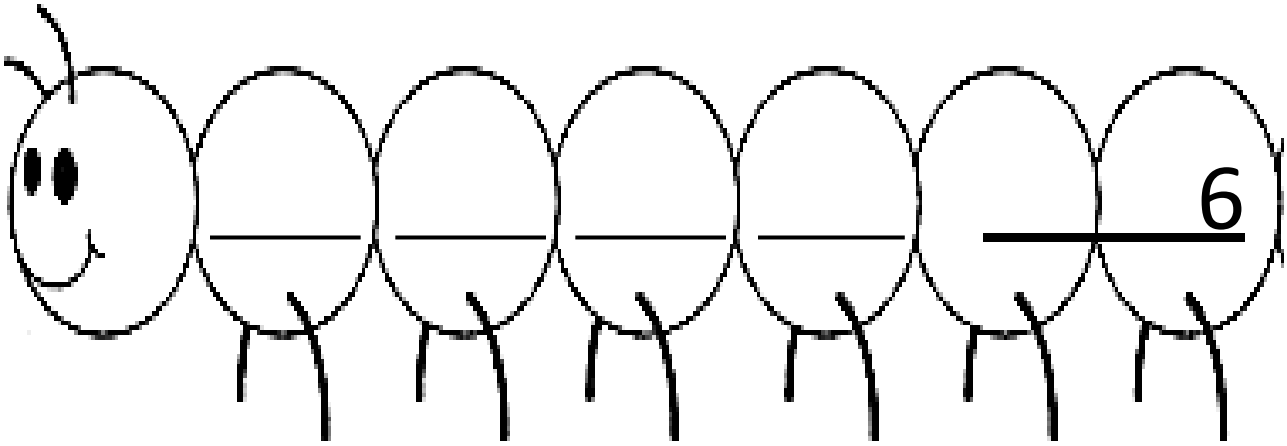

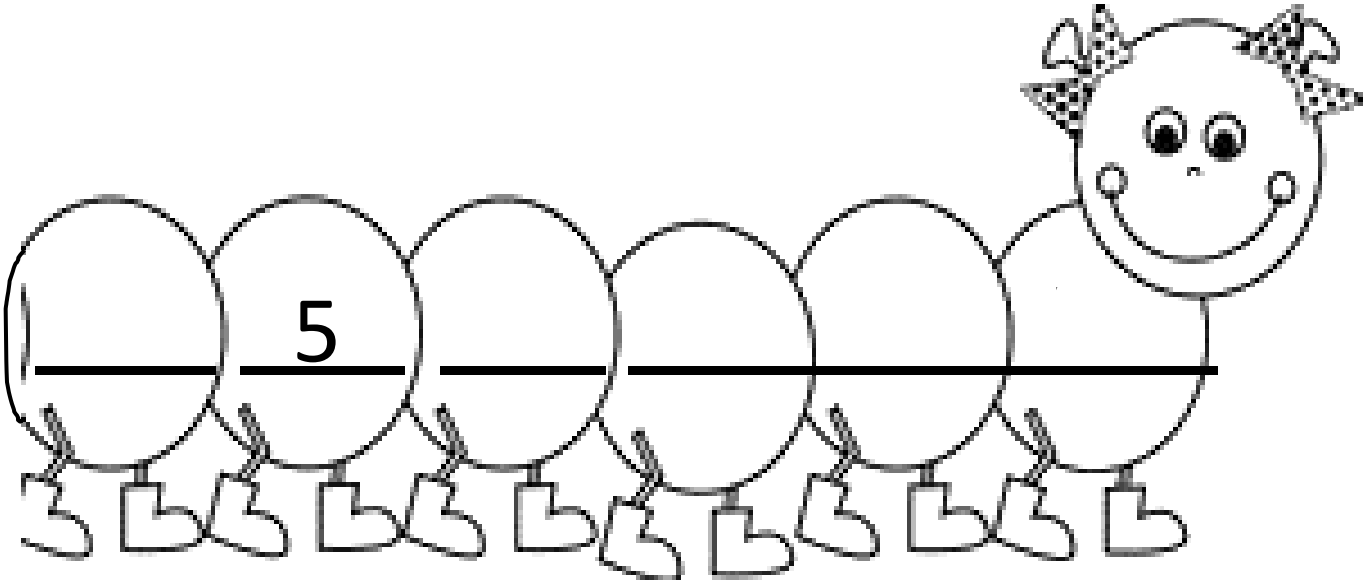

Συμπληρώνω τους αριθμούς που λείπουν από τη σαρανταποδαρούσα.

Δύο από τα μολύβια του Θάνου είναι **πράσινα** και τα υπόλοιπα είναι **κόκκινα**. Τα χρωματίζω.

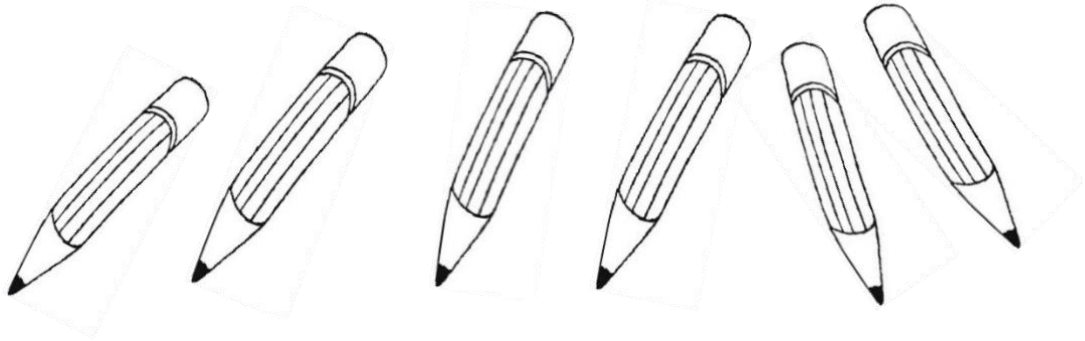

Τα **κίτρινα** ψαλίδια είναι περισσότερα από τα **μπλε**. Τα χρωματίζω.

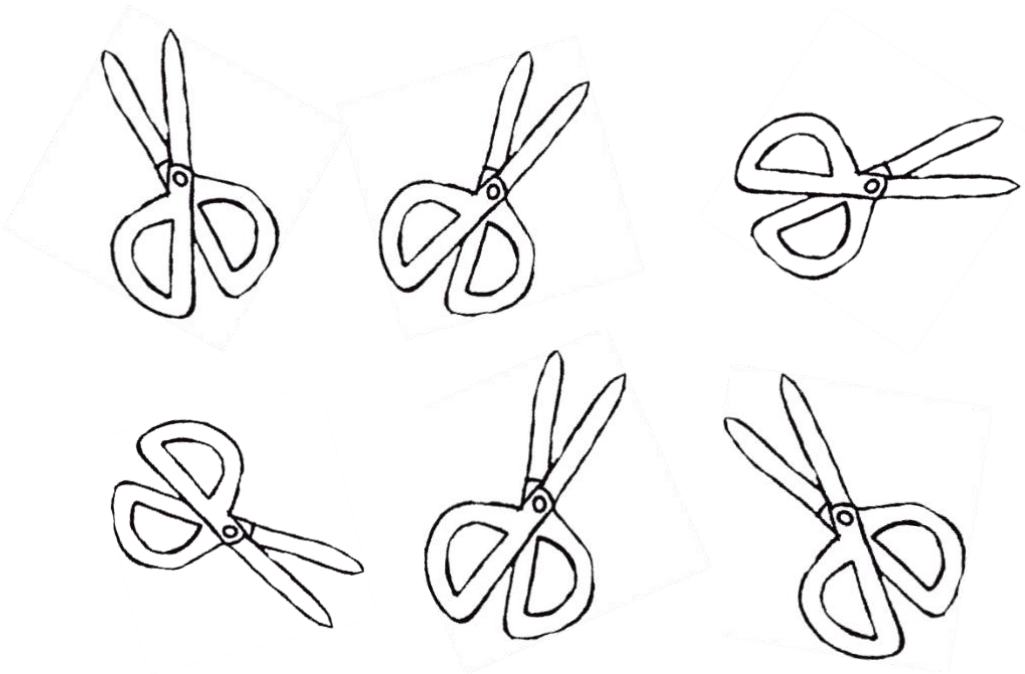

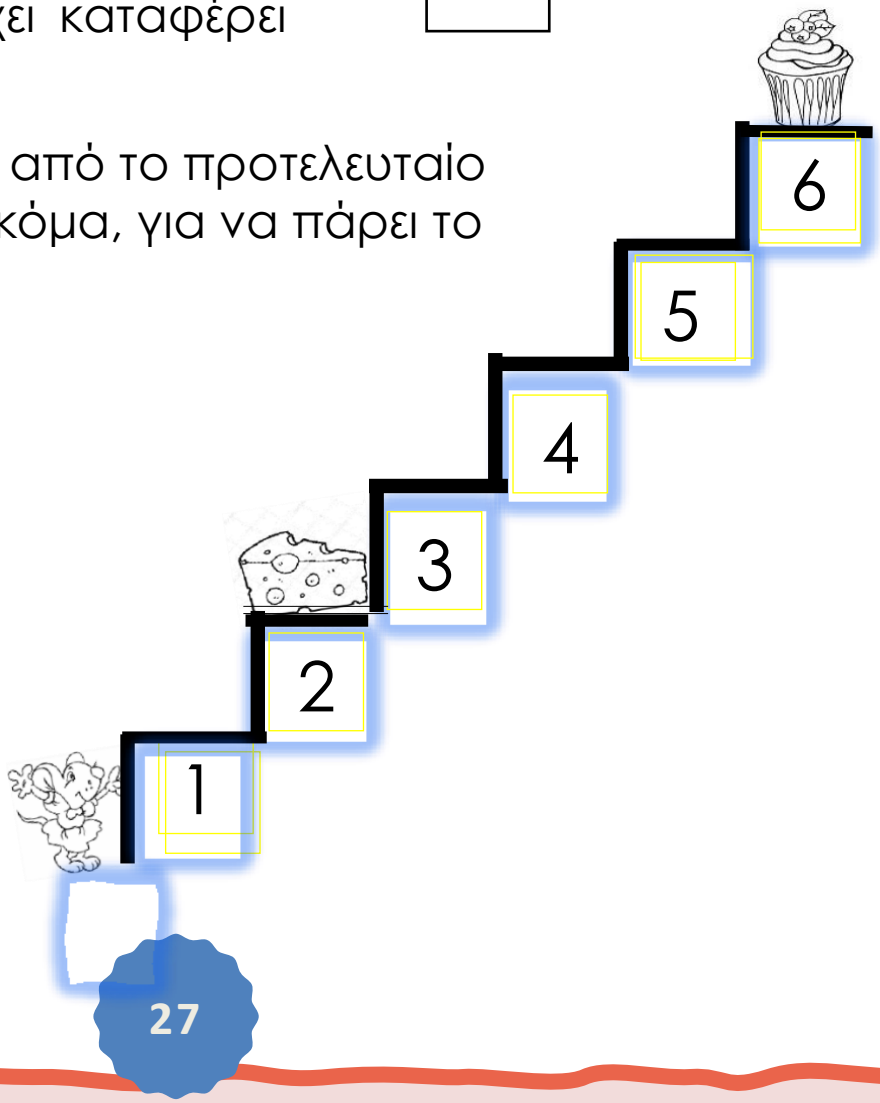

Κοιτάζω την εικόνα. **Ακούω** τις ερωτήσεις. **Γράφω** τον αριθμό που ταιριάζει στο κουτί.

- Πόσα σκαλοπάτια έχει η σκάλα; ☐
- Πόσα σκαλοπάτια θα ανέβει η ποντικίνα ,για να πάρει το τυρί; ☐
- Πόσα σκαλοπάτια θα ανέβει η ποντικίνα ,για να πάρει το γλυκό; ☐
- Πόσα σκαλοπάτια πιο ψηλά είναι τογλυκό; ☐
- Όταν η ποντικίνα φτάσει στο προτελευταίο σκαλοπάτι, πόσα σκαλοπάτια θα έχει καταφέρει ☐
- Πόσα σκαλοπάτια από το προτελευταίο πρέπει να ανέβει ακόμα, για να πάρει το γλυκό ☐

Ζωγραφίζω τόσες βούλες όσες λέει ο αριθμός:

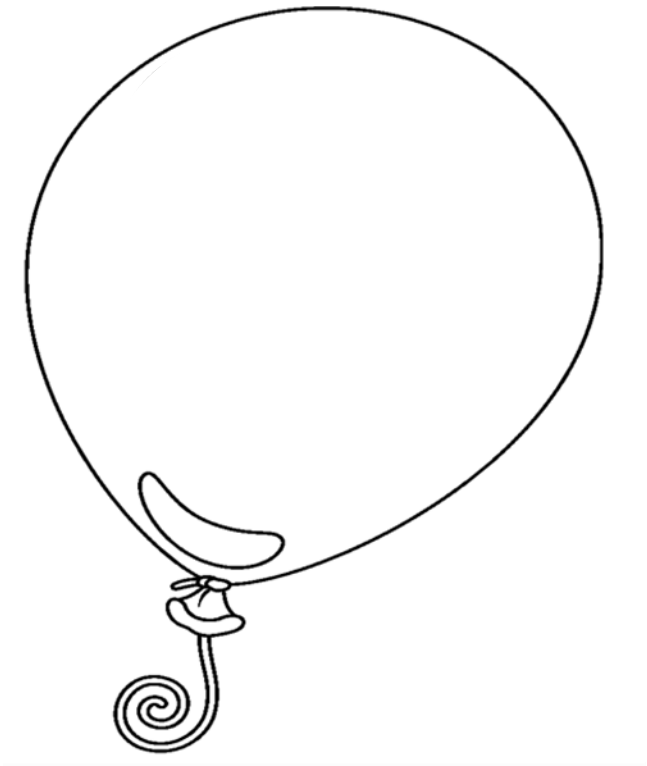

Χρωματίζω:

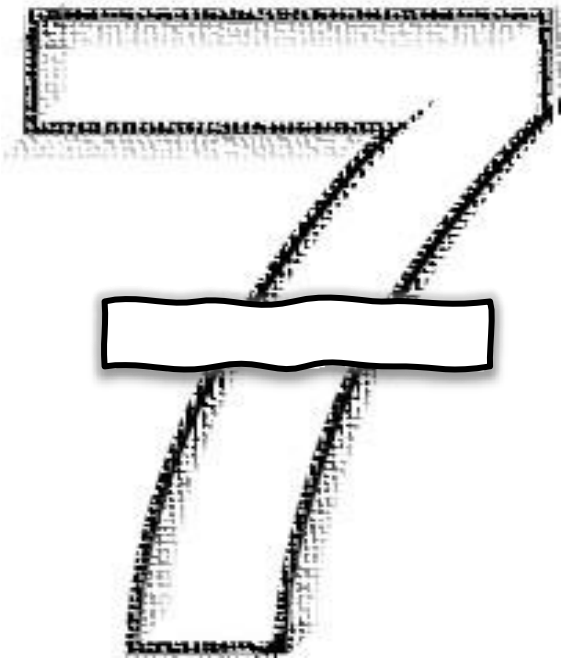

Γράφω τον αριθμό 7:

Σε κάθε στήλη χρωματίζω **γαλάζιο** το κουτίπου έχει μέσα επτά πουλιά.

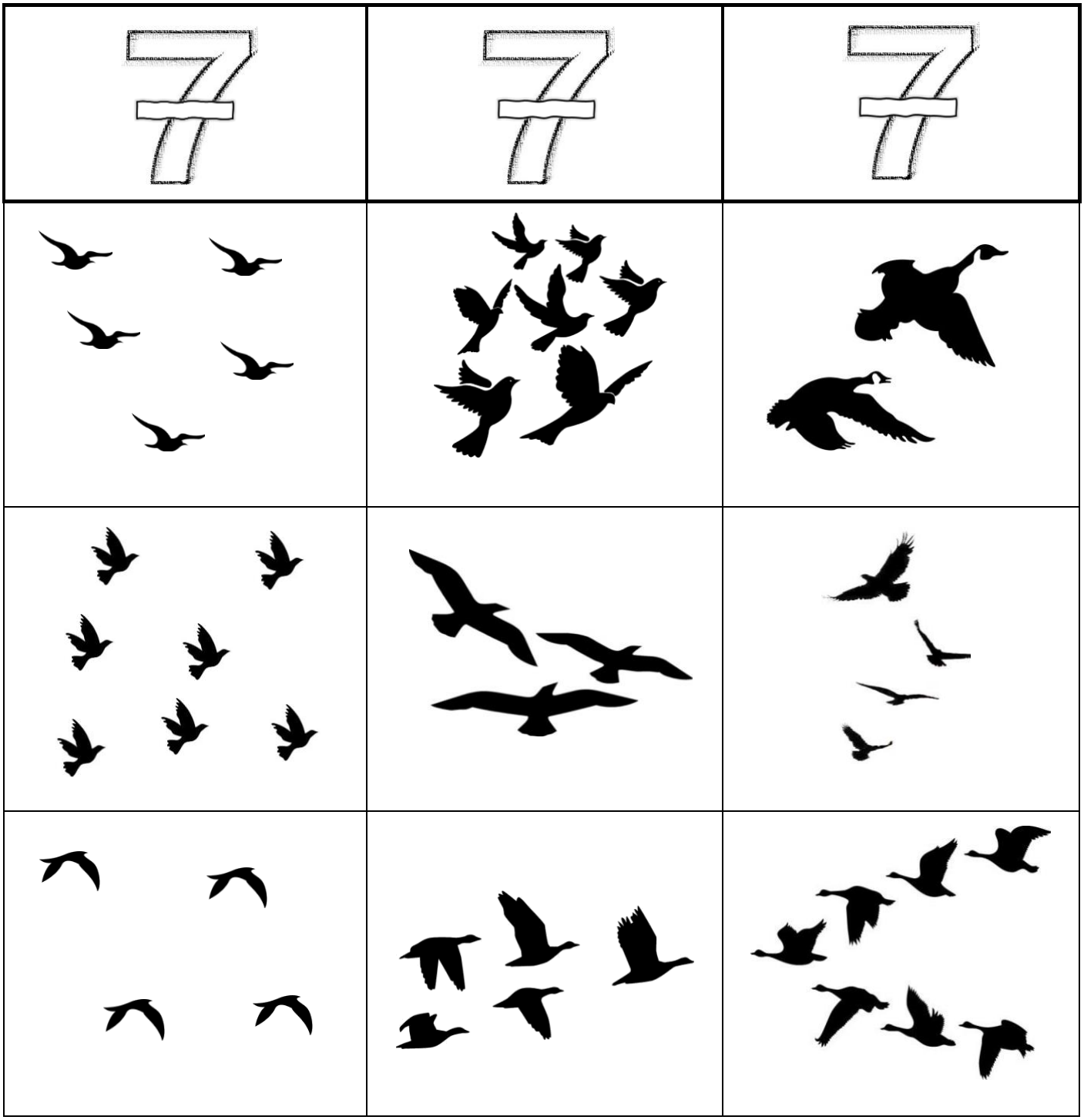

Σε κάθε κουτί ζωγραφίζω τόσα μπαλόνια, όσα χρειάζονται για να είναι όλα επτά.

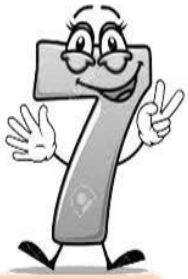

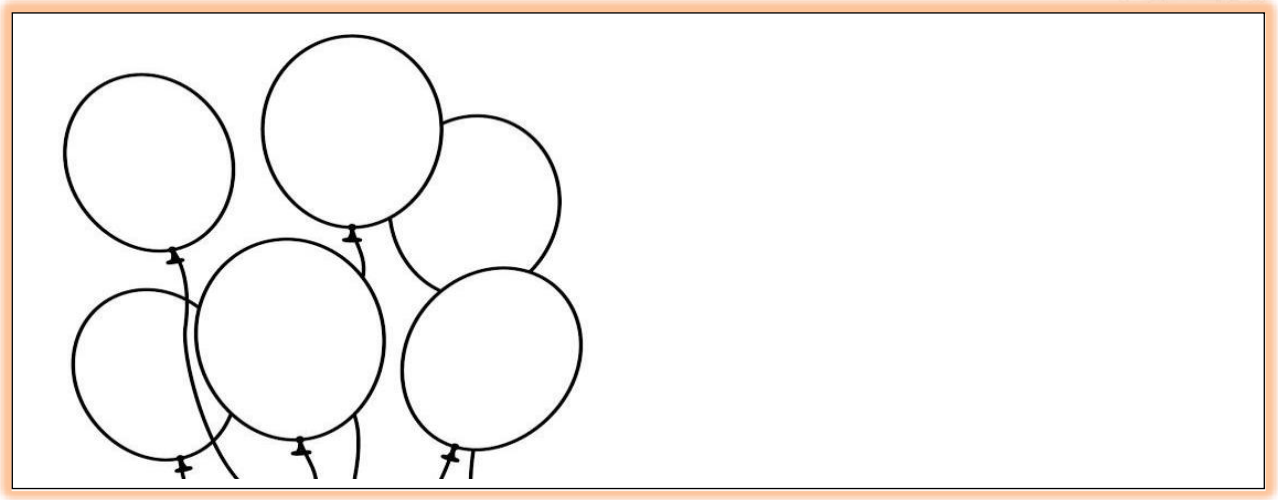

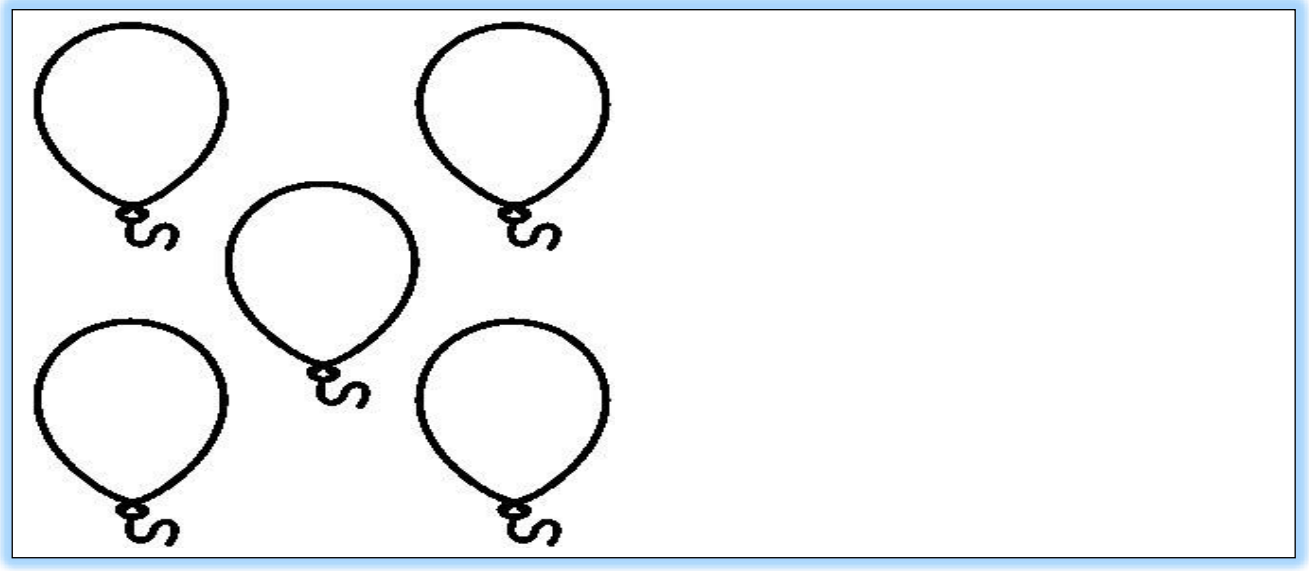

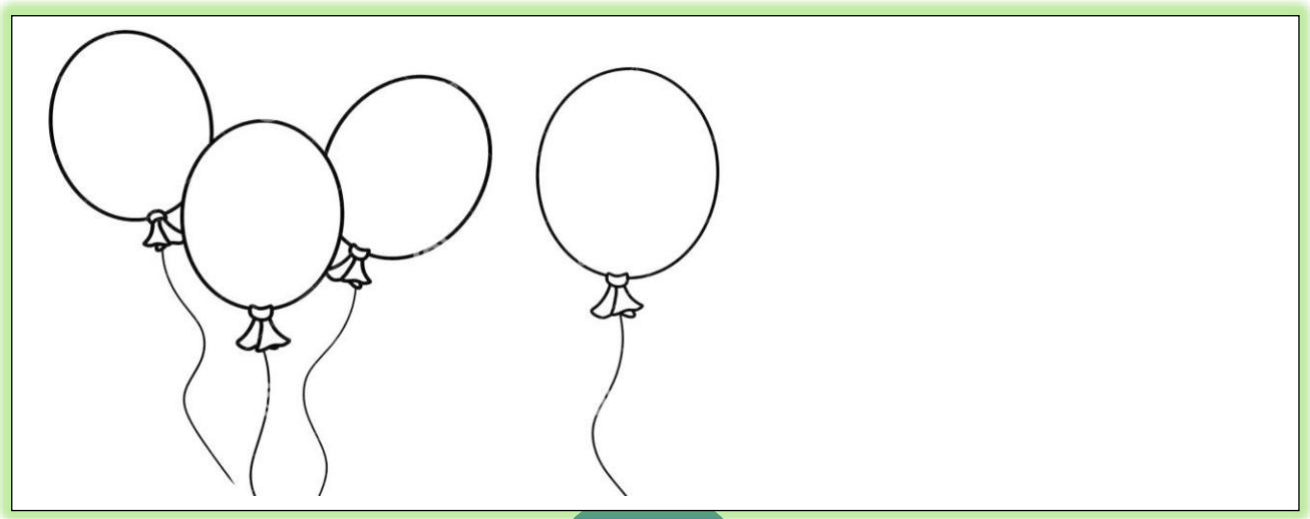

Ζωγραφίζω τόσες βούλες όσες λέει ο αριθμός:

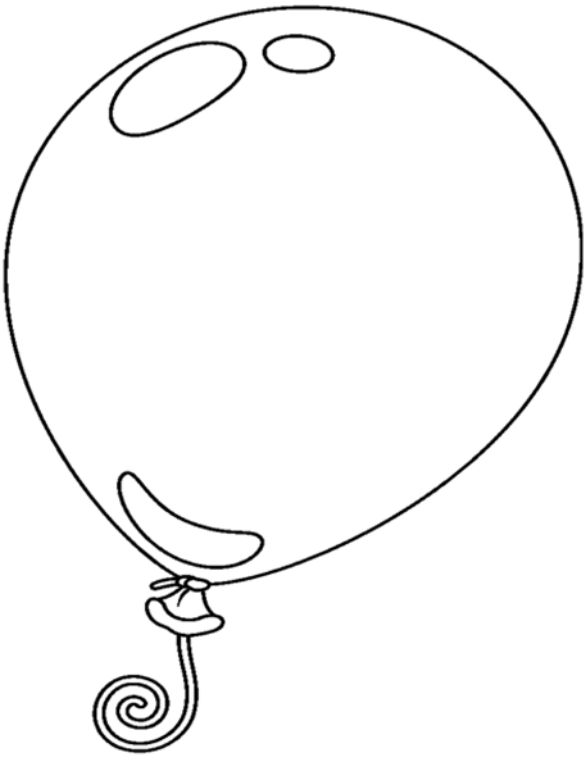

Χρωματίζω:

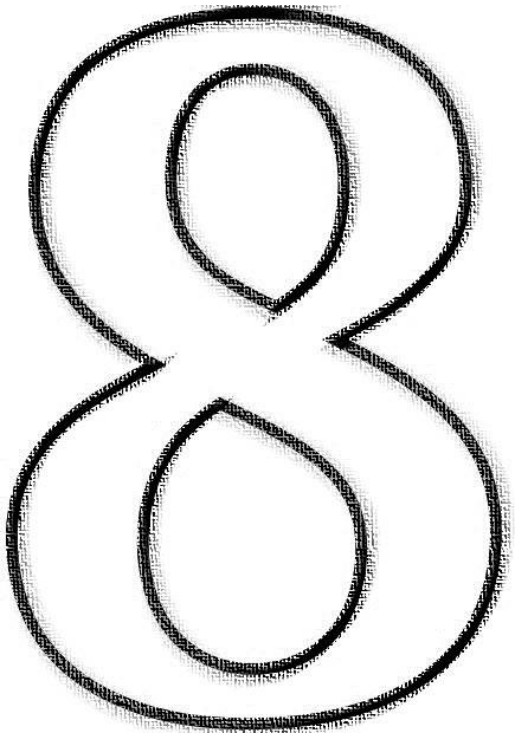

Γράφω τον αριθμό 8:

Ζωγραφίζω τόσες βούλες όσες λέει ο αριθμός:

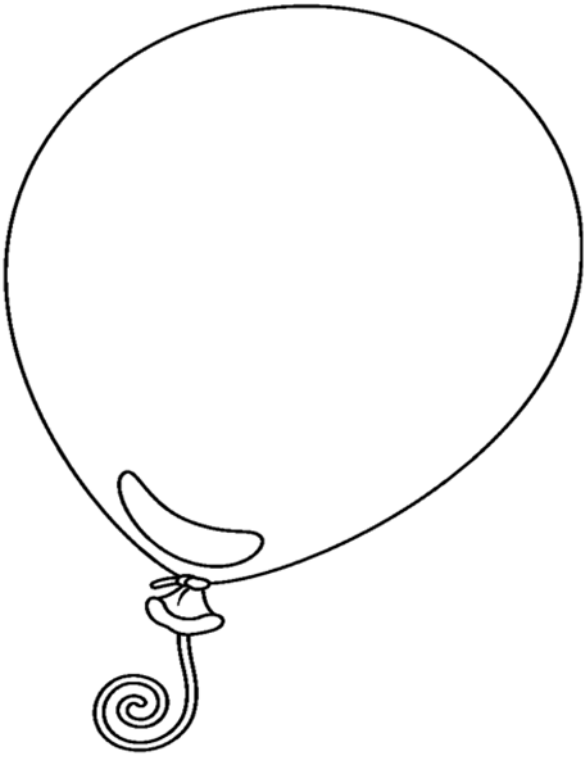

Χρωματίζω:

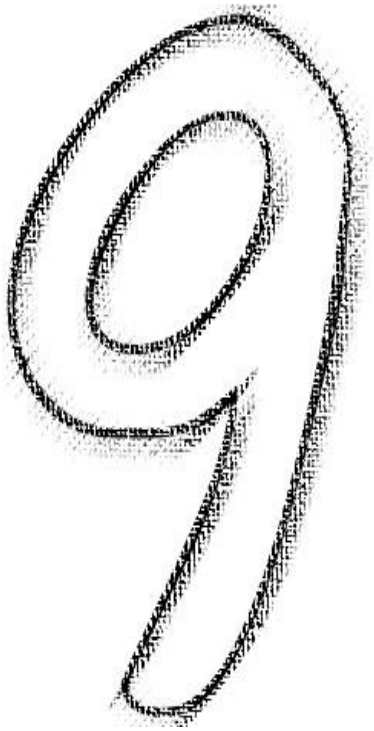

Γράφω τον αριθμό 9:

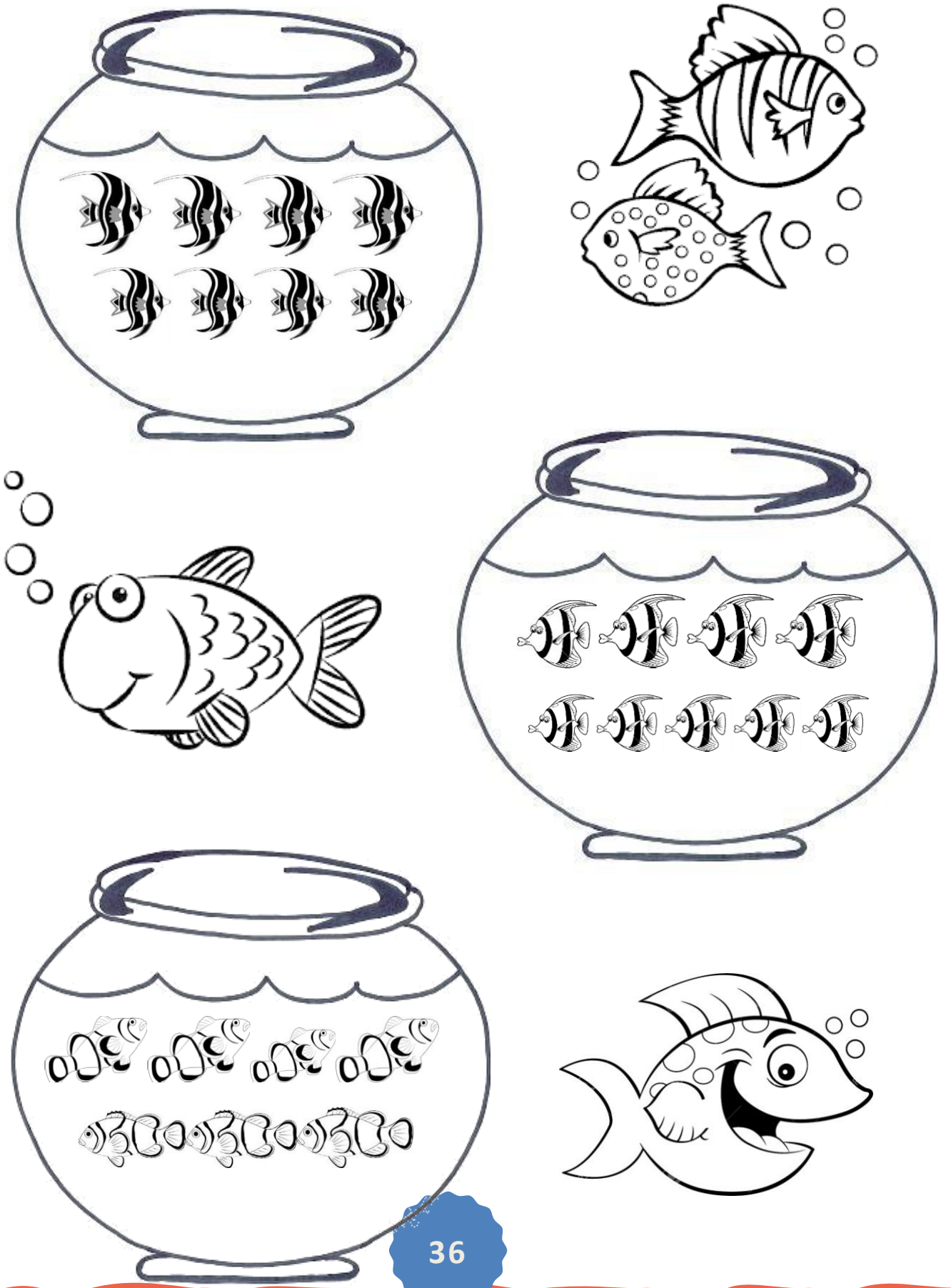

Χρωματίζω **γαλάζιο** το νερό της γυάλας
που έχει μέσα **εννιά ψαράκια**

Ζωγραφίζω τόσες βούλες όσες λέει ο αριθμός:

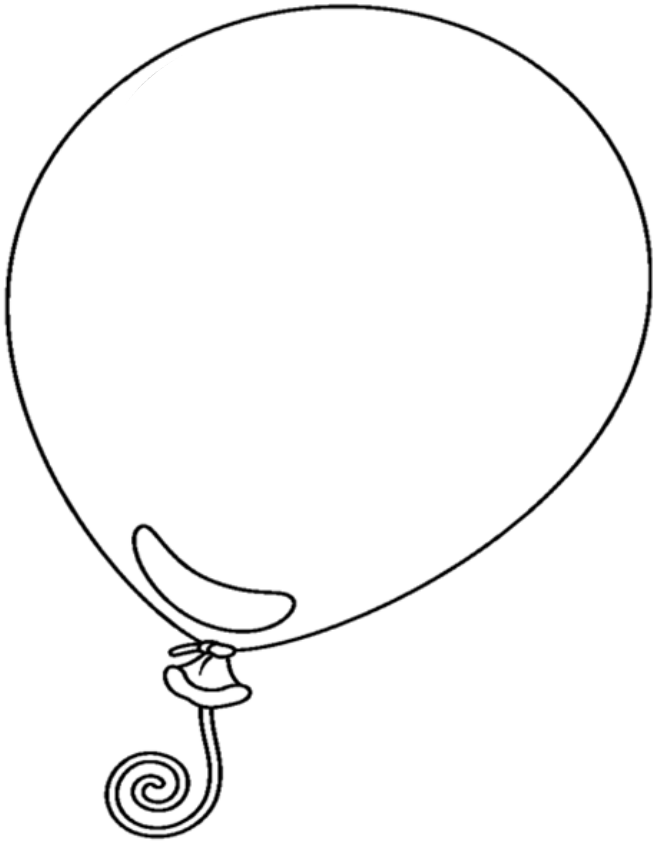

Χρωματίζω:

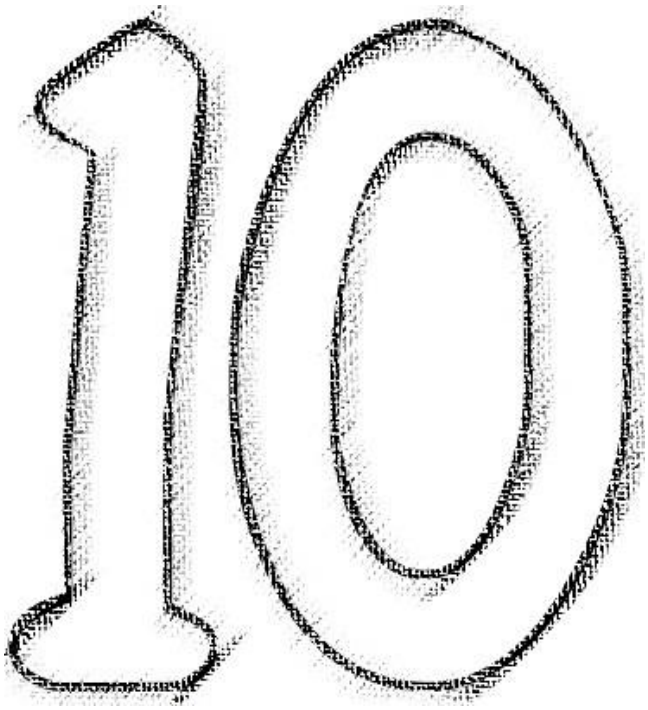

Γράφω τον αριθμό 10:

Γράφω στα τετραγωνάκια τον αριθμό που ταιριάζει.

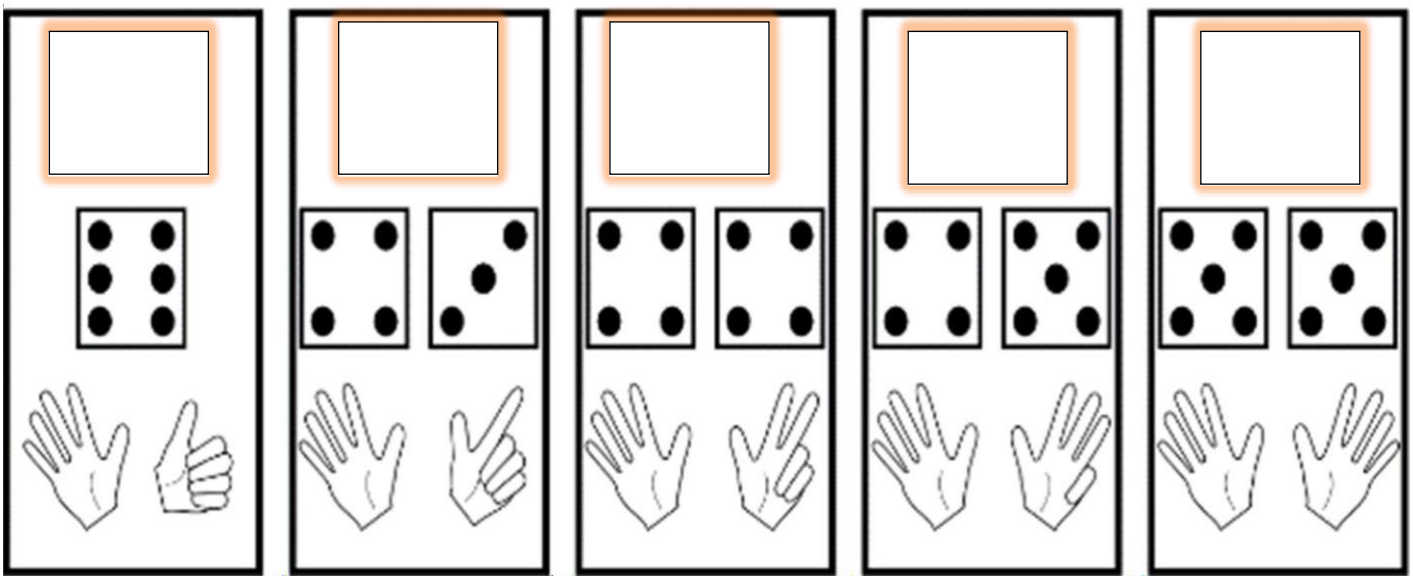

Μετρώ κι εγώ ως το 10 με τα δάχτυλα του αριστερού χεριού μου.

Μετρώ τώρα με τα δάχτυλά μου από το 1 – 10

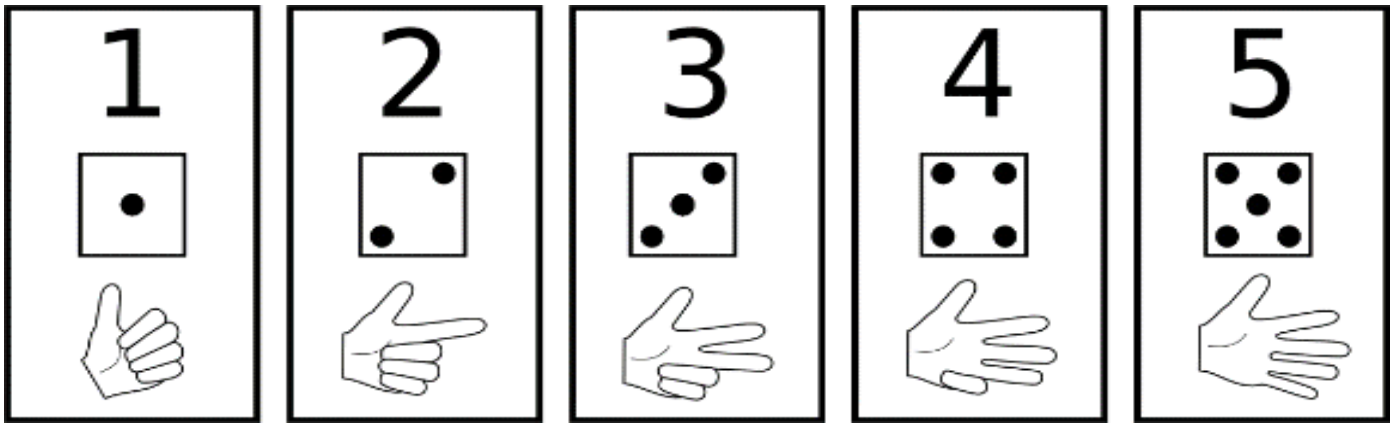

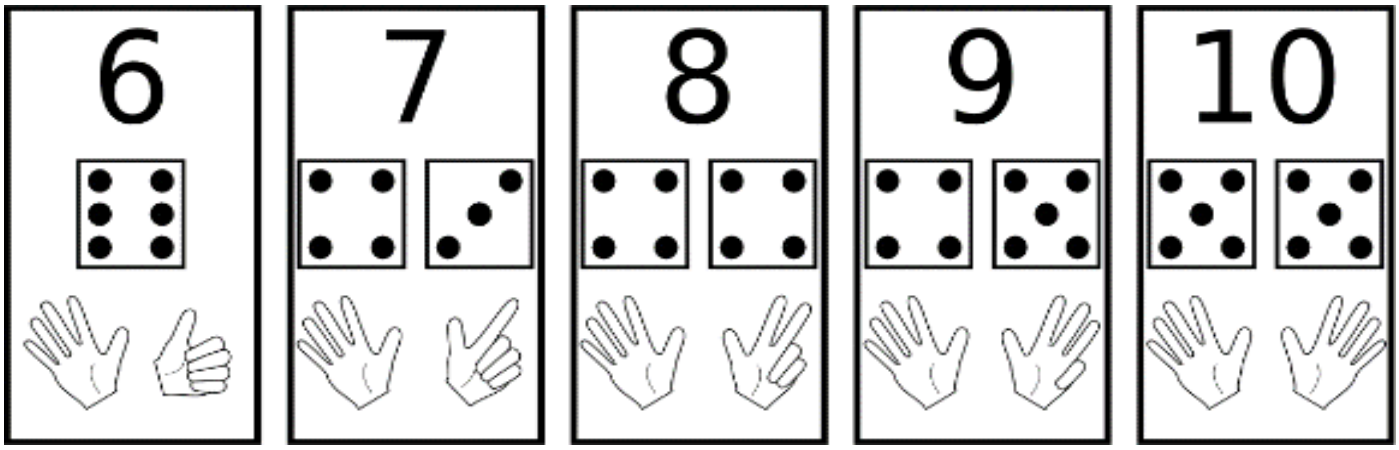

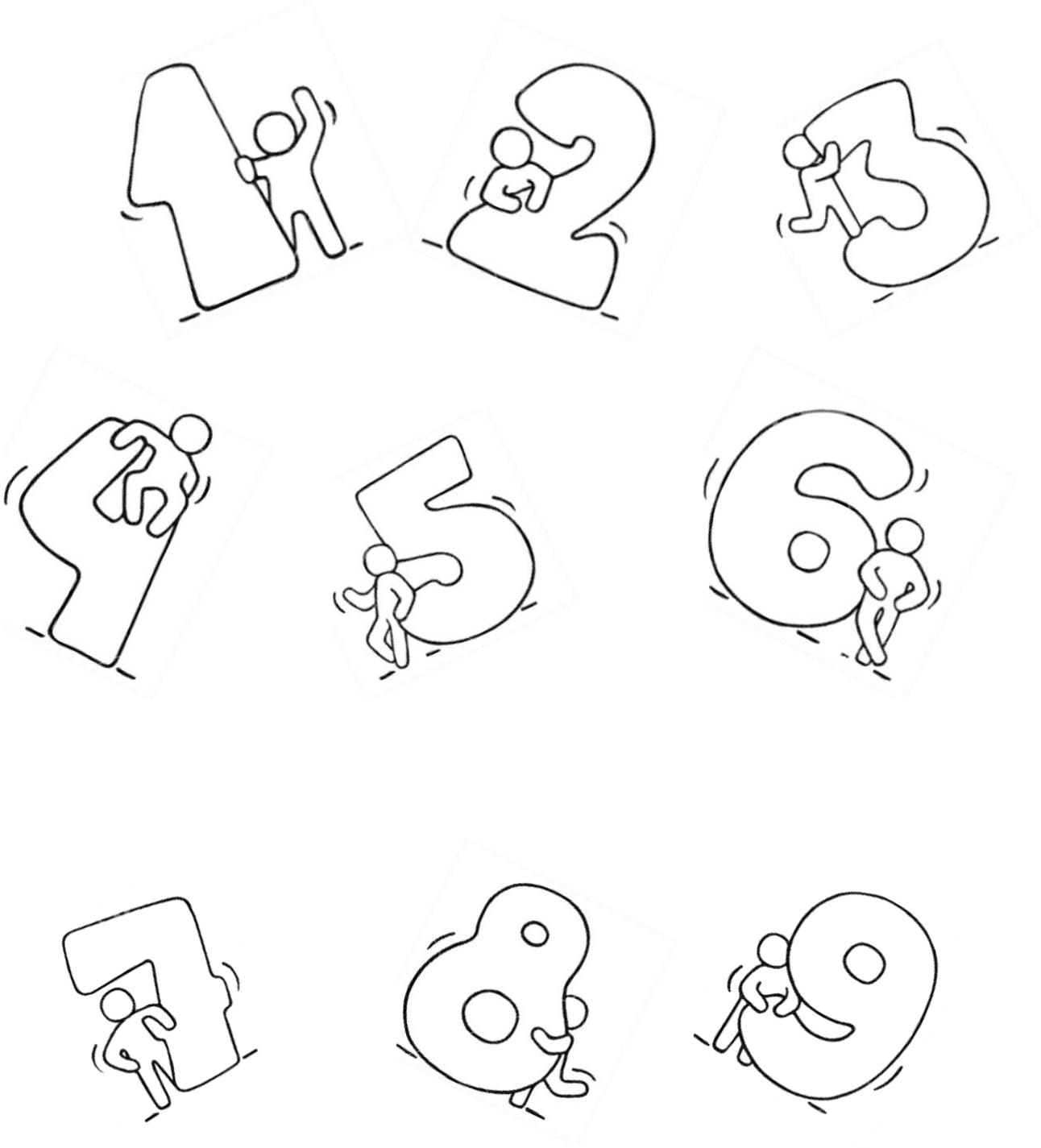

ΚΟΛΛΕΓΙΟ ΑΘΗΝΩΝ
Ελληνο-Αμερικανικό Εκπαιδευτικό Ίδρυμα
Νηπιαγωγείο • Δημοτικό • Γυμνάσιο • Λύκειο
ΚΟΛΛΕΓΙΟ ΑΘΗΝΩΝ • ΚΟΛΛΕΓΙΟ ΨΥΧΙΚΟΥ • ΝΗΠΙΑΓΩΓΕΙΟ Ι.Μ. ΚΑΡΡΑΣ
1925